DEFI N°2 - CE1
Solutions

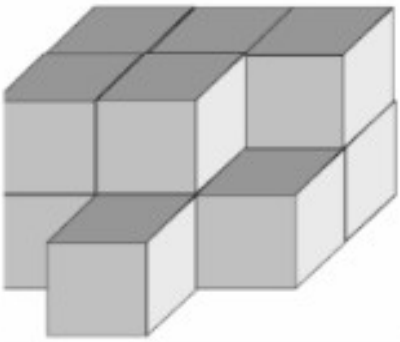

Problème n°1 LES CUBES

Construire la figure avec les élèves.

Proposer de dénombrer les cubes par colonnes ou lignes.
Par colonnes : 4 + 5 + 3 = 12
Par lignes : 1 + 5 + 6 = 12

Il y a 12 cubes.

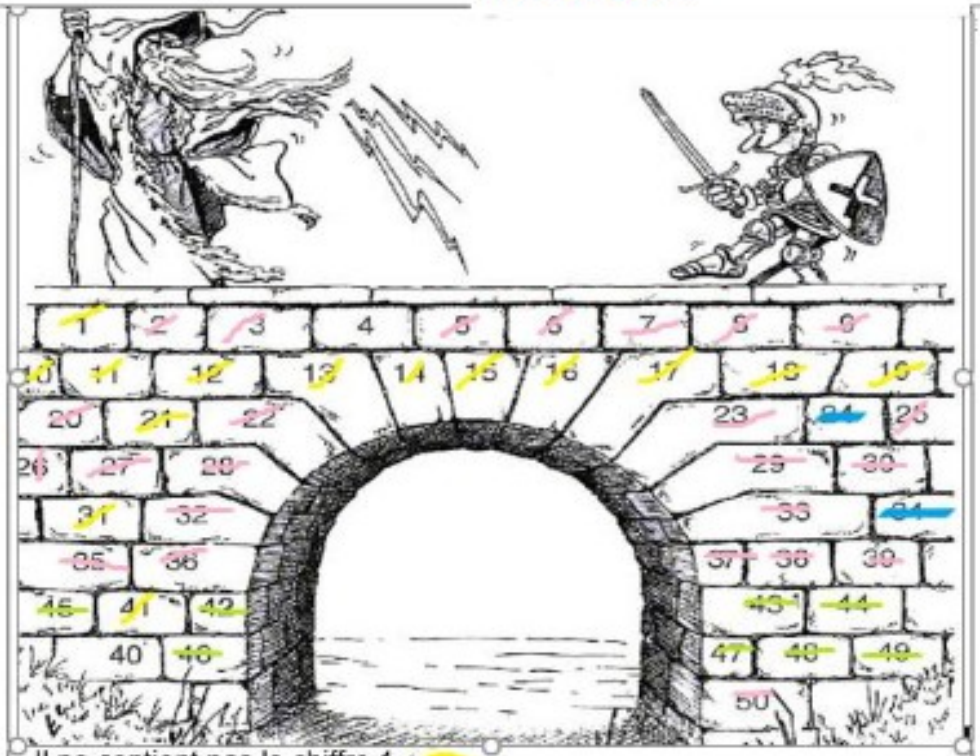

Problème n°2

- Il ne contient pas le chiffre 1
- Un de ses chiffres est 4
- Il est plus petit que 42
- Il est plus grand que 37

Le nombre secret est : 40

Problème n°3	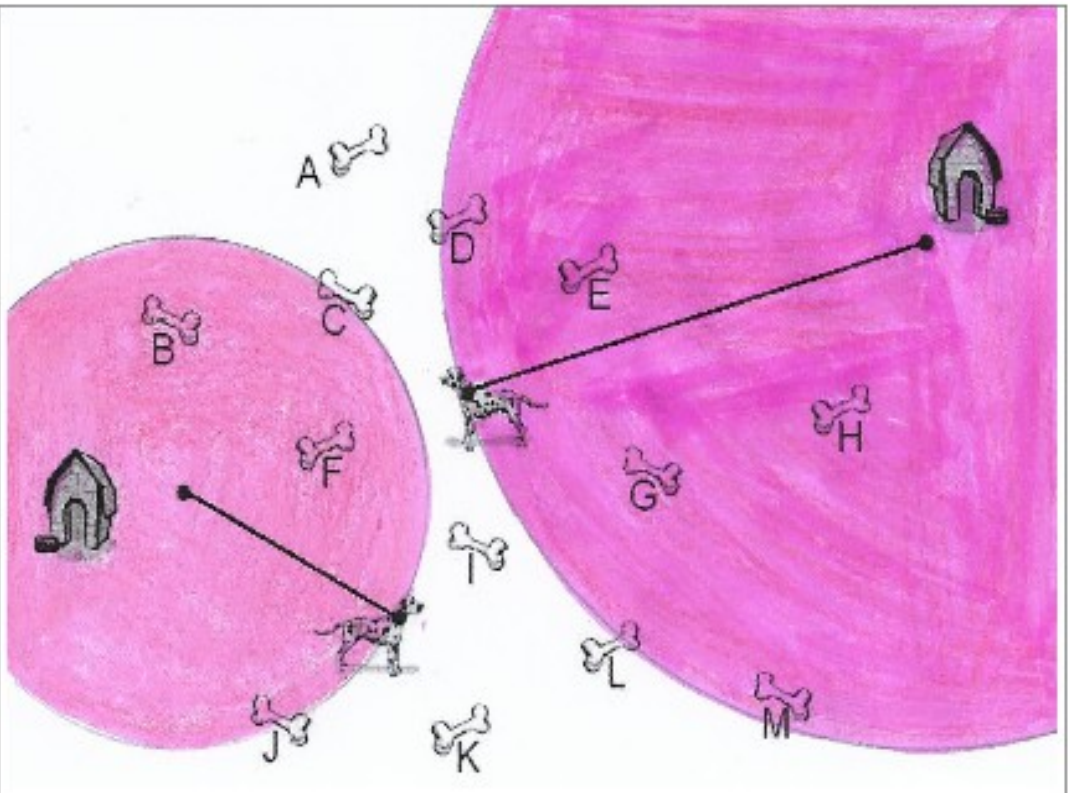 Les chiens ne peuvent pas manger les os A , I, K.